Matemática - Primero Básico
Prof. Mirza Gutiérrez C.
Prof. Nicole Villarroel.

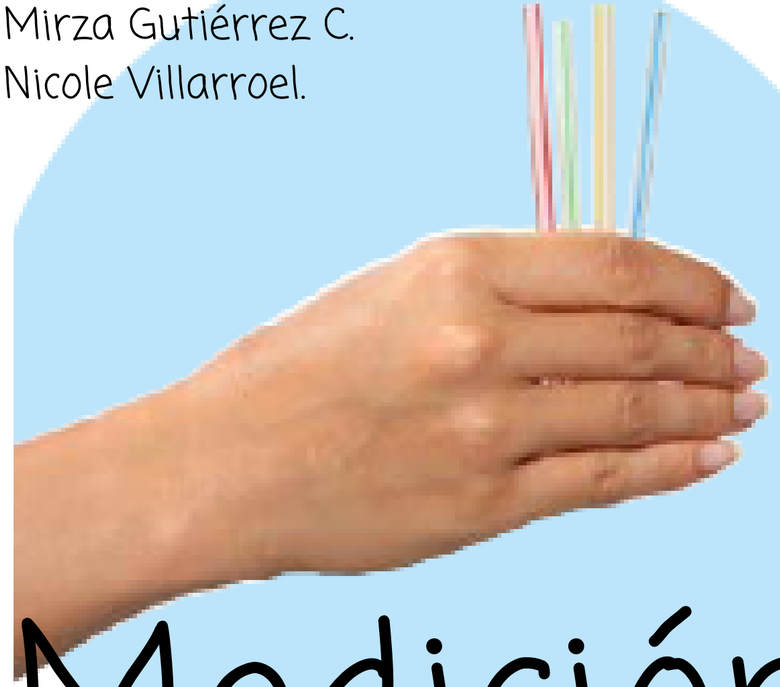

Medición - Longitud

9 y 10 de agosto

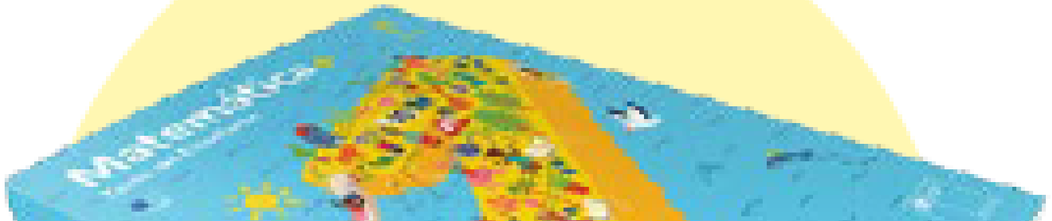

Objetivo.

OA 18. Identificar y comparar la longitud de objetos, usando palabras como largo y corto.

Utilizar representaciones para comparar la longitud de objetos y comunicar resultados.

Matemática - Primero Básico
Prof. Mirza Gutiérrez C.
Prof. Nicole Villarroel.

Ruta de aprendizaje.

- Dictado
- Conceptos claves
- Aprendamos
- Conceptos claves
- Actividad con material concreto
- Actividad practica formativa.
- Ticket de salida
- Tarea

Matemática - Primero Básico
Prof. Mirza Gutiérrez C.
Prof. Nicole Villarroel.

Dictado de números del 1 al 20

a.

b.

c.

d.

e.

f.

g.

Conceptos claves

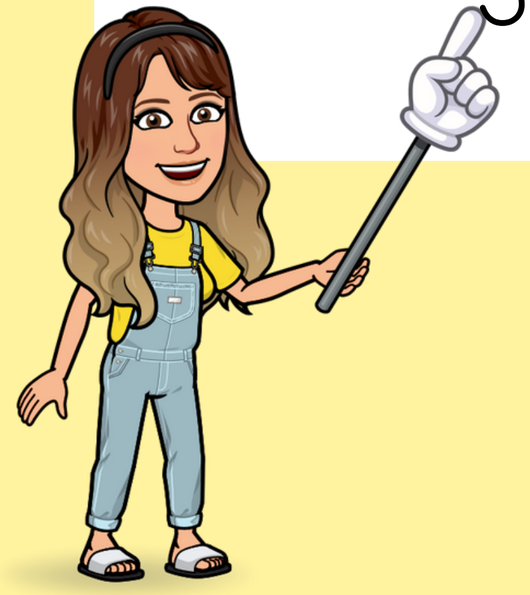

Longitud - largo - corto - bajo - alto

Matemática - Primero Básico
Prof. Mirza Gutiérrez C.
Prof. Nicole Villarroel.

Actividad con material concreto.

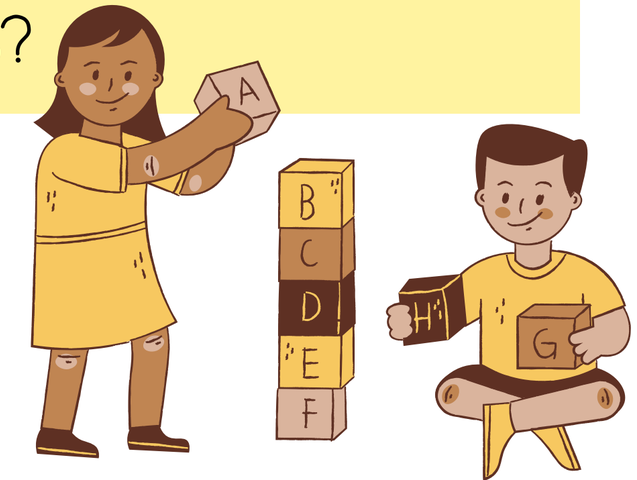

Cubos unifix, porotos, lego, tapas, etc.
Colocar 15 cubos y otra torre de 7.

Responde:

- ¿Cuál es la más larga o más la corta?
- ¿Cómo podemos comparar longitudes?
- ¿Con que creen ustedes que se pueden medir longitudes?

Actividad en el cuaderno.

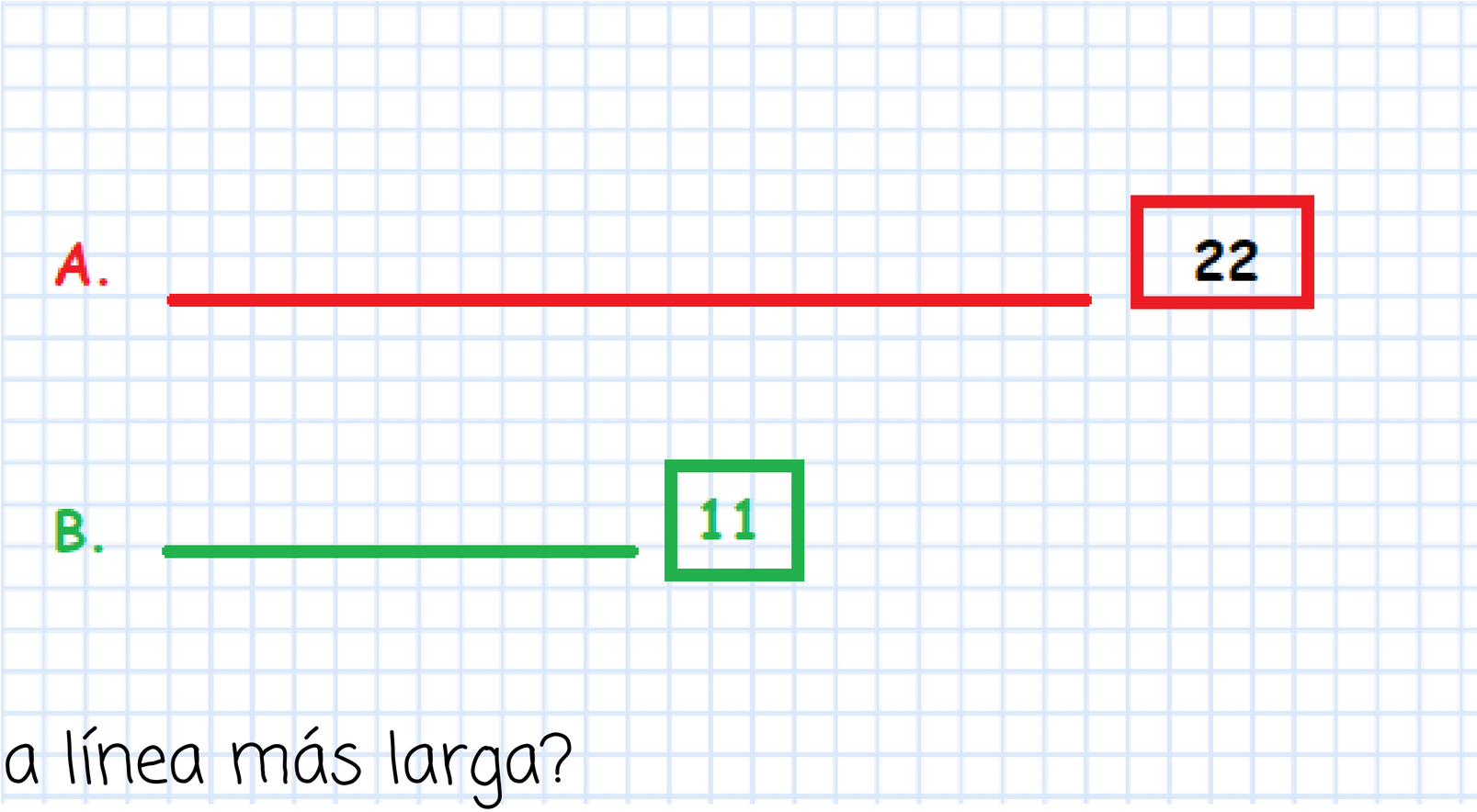

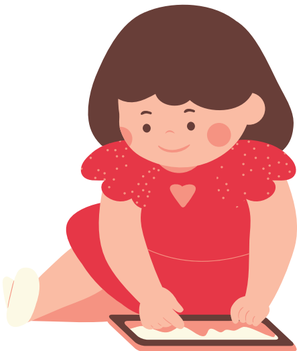

Dibujar en el cuaderno una línea larga roja y otra corta verde.

- ¿Cuál es la línea más larga?
- ¿Cuál es la línea más corta?
- ¿Cómo lo saben?

Matemática - Primero Básico
Prof. Mirza Gutiérrez C.
Prof. Nicole Villarroel.

Medidas de longitud

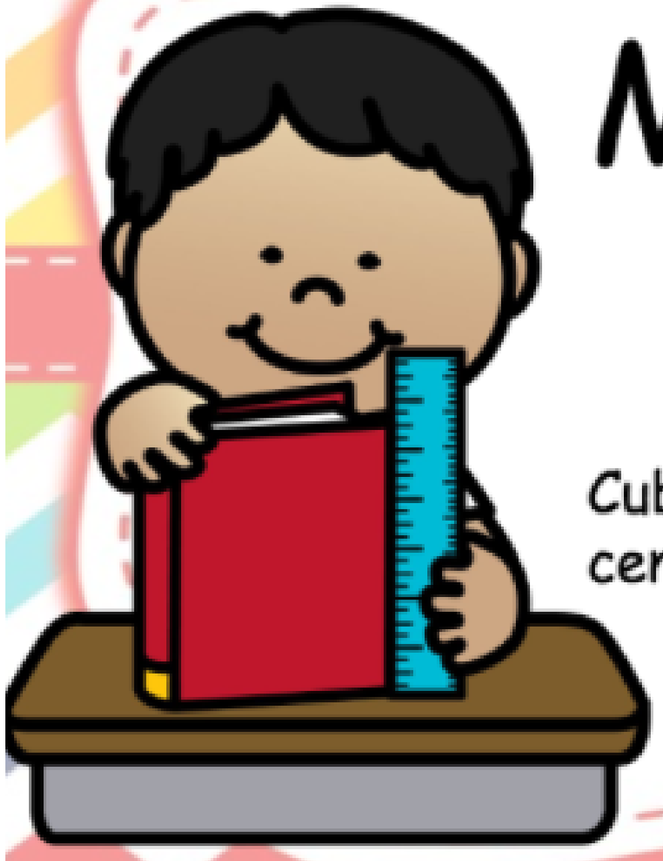

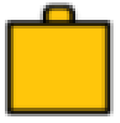

Cubo de un centimetro

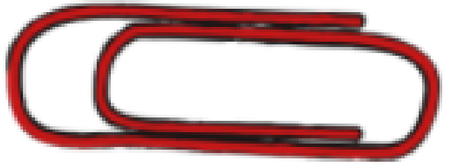

Clip

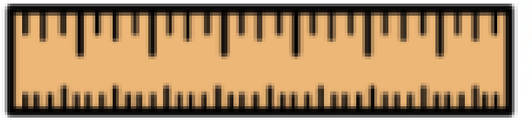

Regla de centimetro

Observa, cuenta y responde cuanto mide cada objeto.

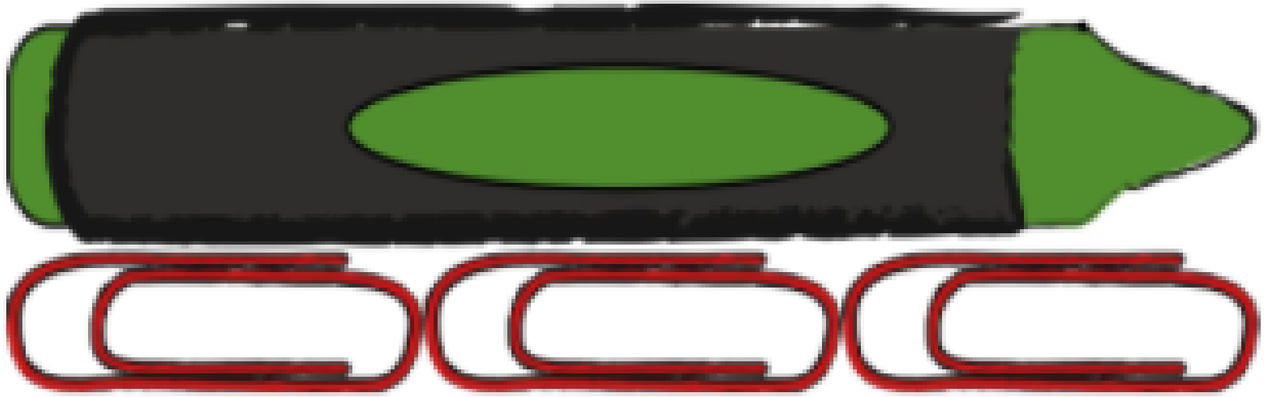

¿Cuántos clips mide el lápiz?.

¿Cuántos clips mide la zapatilla?.

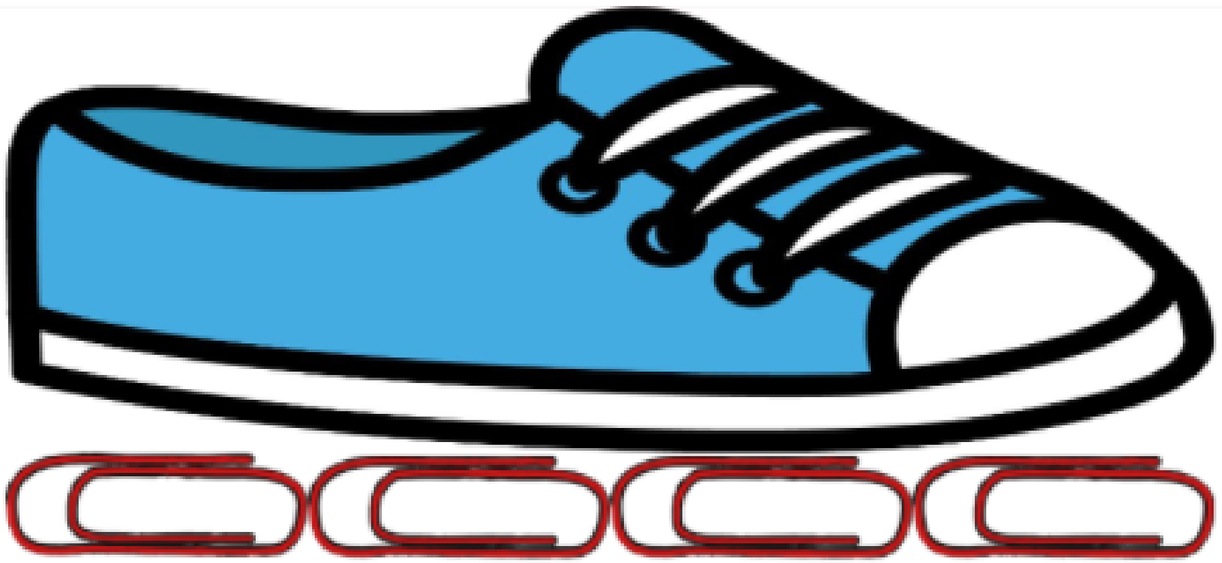

¿Cuántos bloques mide el lápiz de cera?.

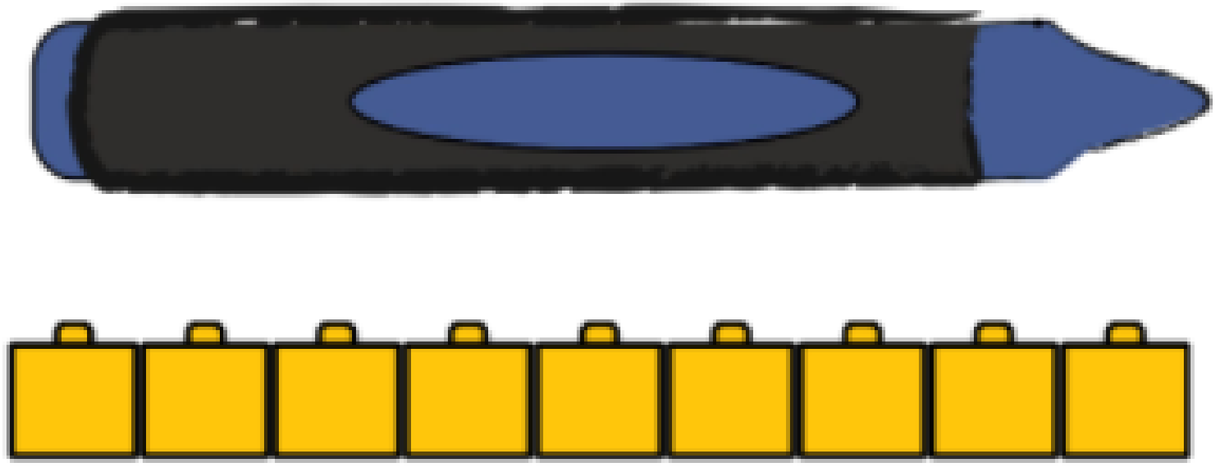

¿Cuántos bloques mide el plumón ?.

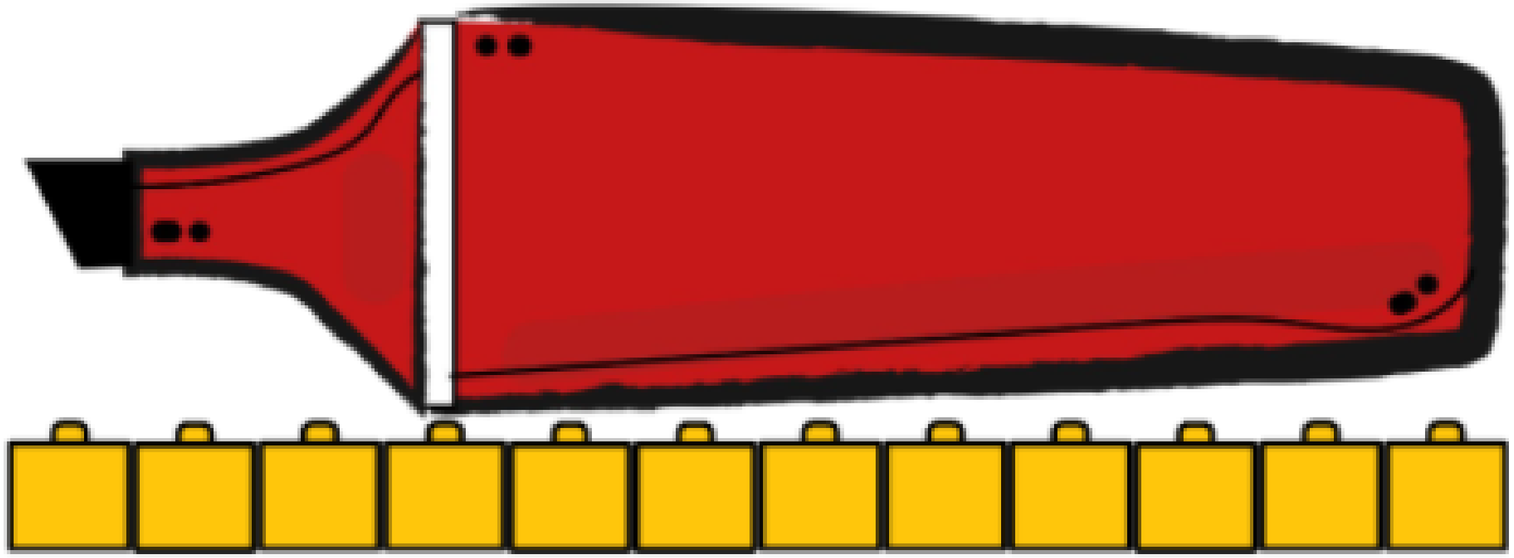

¿Cuántos Cm. mide la figura?

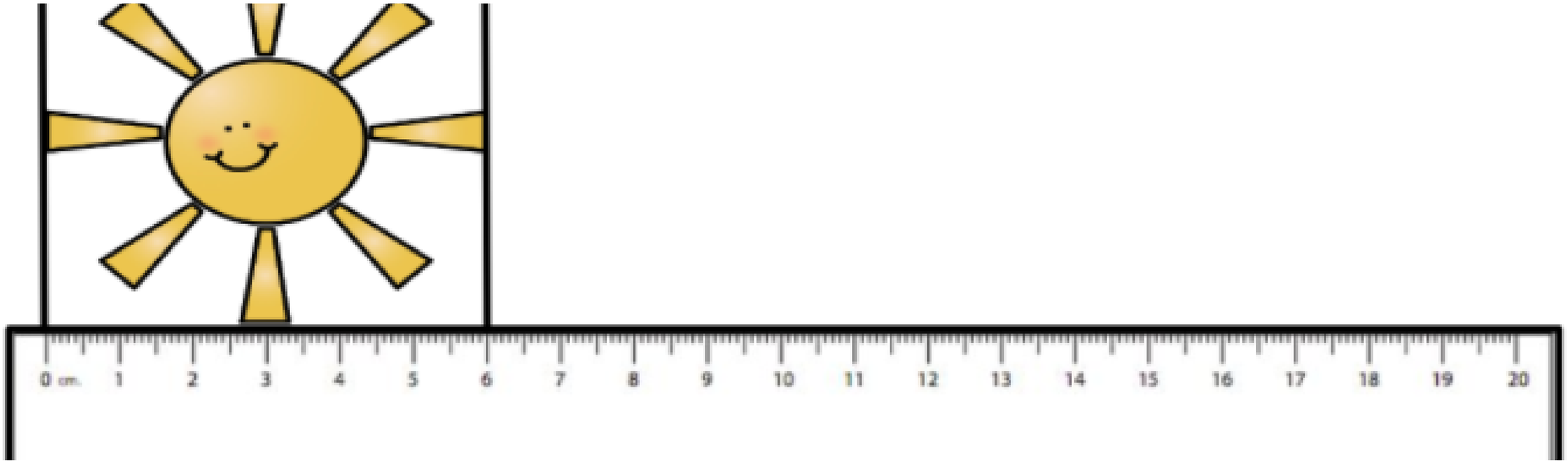

¿Cuántos Cm. mide la figura?

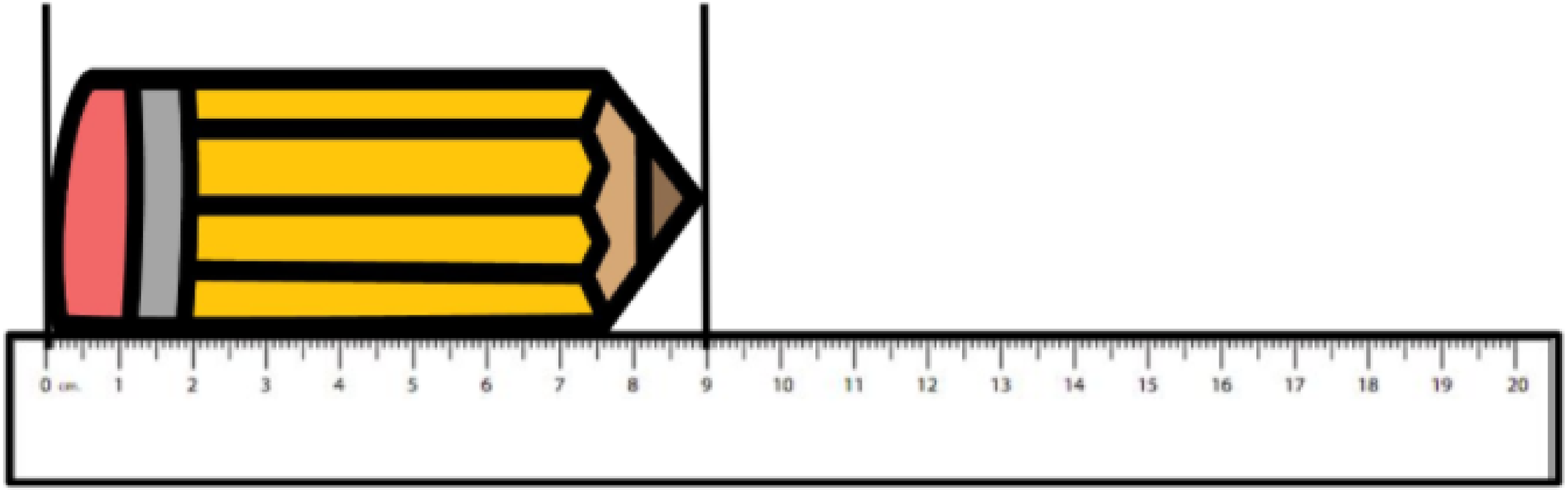

¿Cuántos Cm. mide la figura?

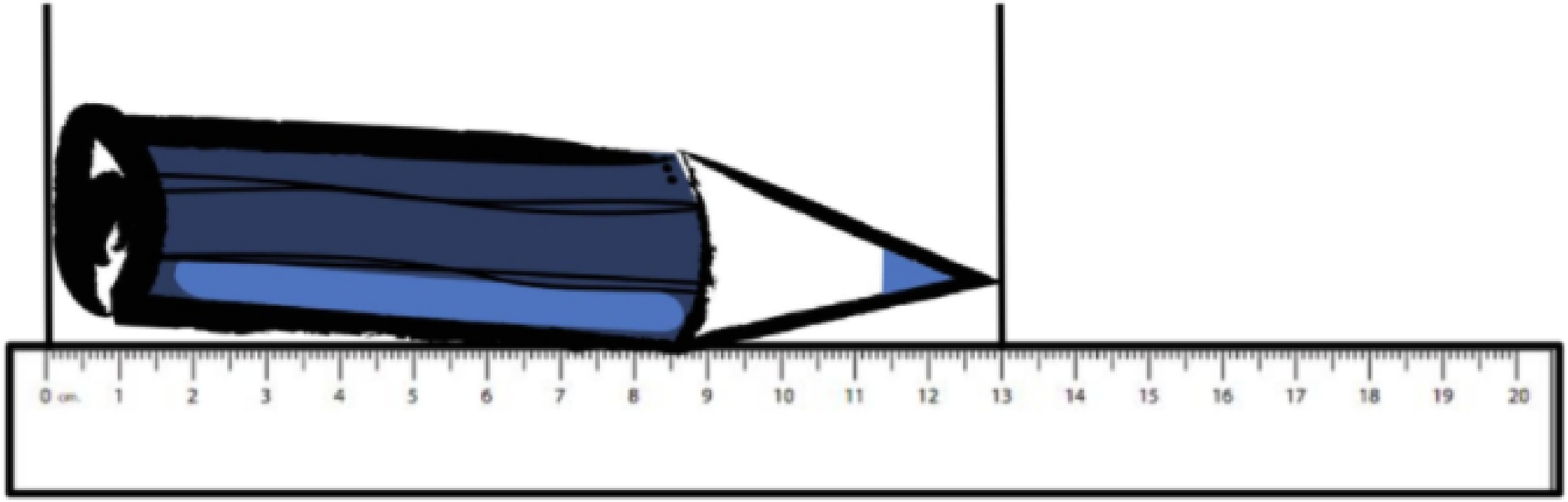

Busca los siguientes objetos y registra sus medidas.

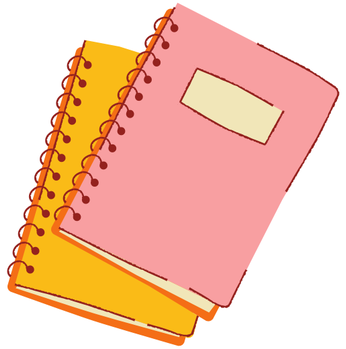

cuaderno

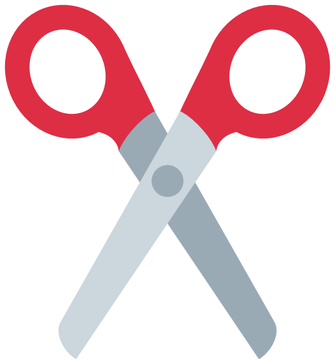

tijera

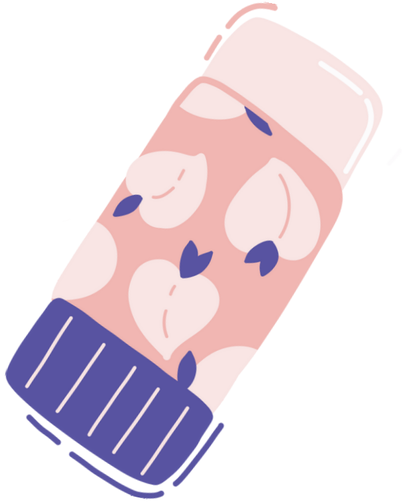

pegamento

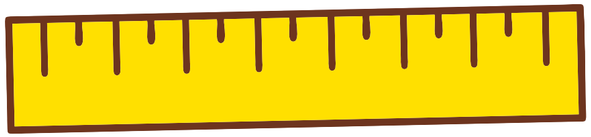

Regla

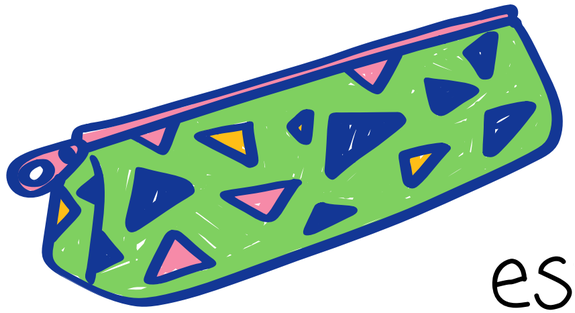

estuche

Matemática - Primero Básico
Prof. Mirza Gutiérrez C.
Prof. Nicole Villarroel.

Actividad práctica.

Dibujo	nombre	Medida de longitud	¿Cuánto mide el objeto?
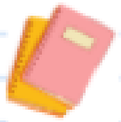	cuaderno		
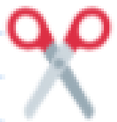	tijera		
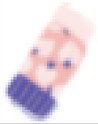	pegamento		
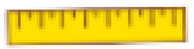	regla		
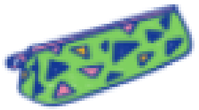	estuche		

Matemática - Primero Básico
Prof. Mirza Gutiérrez C.
Prof. Nicole Villarroel.

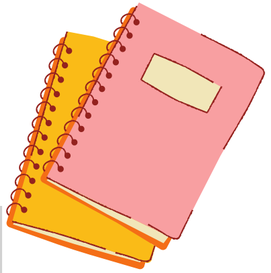

Actividad practica formativa.

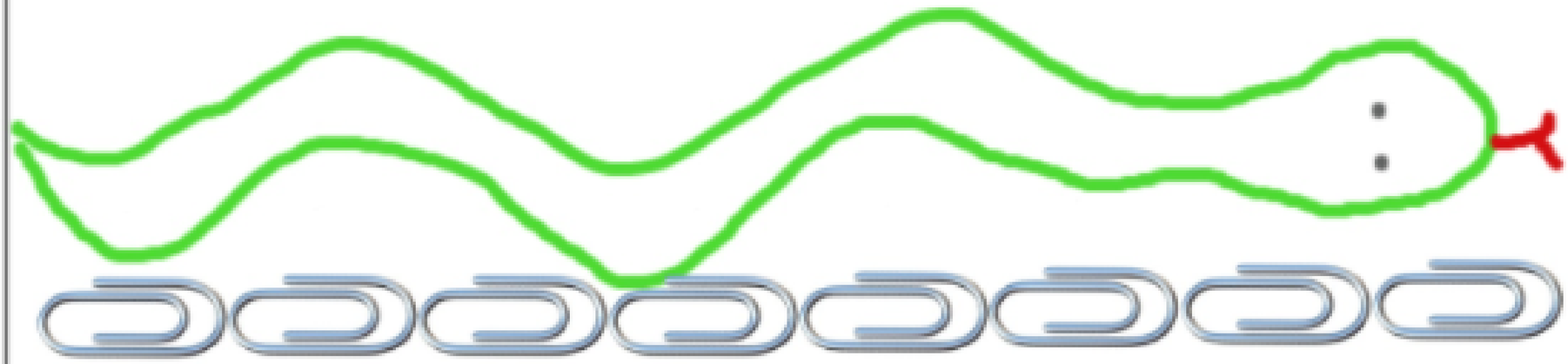

Realiza un dibujo en el cuaderno, luego mide con material concreto y escribe cuanto mide de largo.

Mi dibujo mide 8 clips de papel de largo.

Ticket de salida.

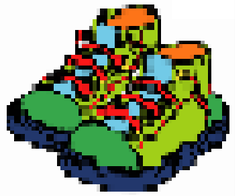

1. Mide un objeto en tu casa usando un zapato tuyo. ¿Cuántos zapatos mide el objeto? _____

2. Mide el mismo objeto usando un zapato de tu mamá o papá. ¿cuántos zapatos mide ahora el objeto? _____

3. ¿Qué zapatos usastemas de los tuyos o el de tus padres?

_____

Tarea.

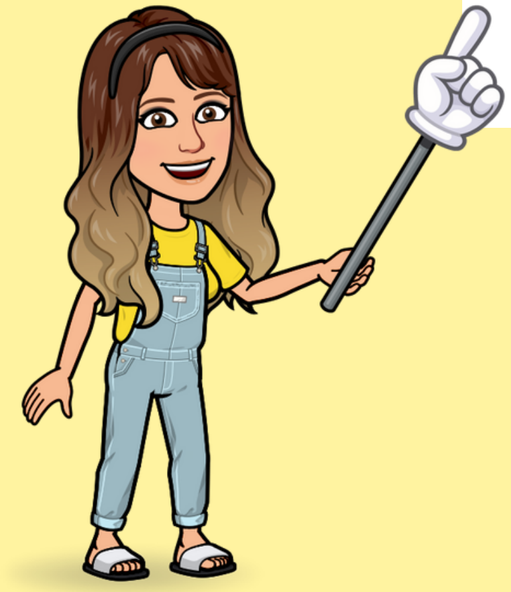

Guía .

Texto del estudiante pág. 72 y 73

Cuaderno de actividades pág. 56